أنْجِزُ عَمَلِيَّةَ الضَّرْبِ بِالاِحْتِفَاظِ وَبِدُونِهِ

1

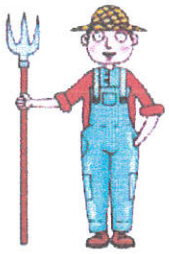

يتحصّلُ فلّاحٌ على:

.28ل من الحليب في الصّباح.

.24ل في المساء.

1.ماهُو باللّتر حجْمُ الحليب الّذي يتحصّلُ عليْه في اليوْم الواحد؟

2.ماهُو باللّتر حجْمُ الحليب الّذي يتحصّلُ عليْه في 5 أيّام؟

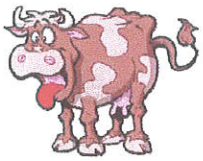

2

نظّمتْ جمْعيّةٌ موسيقيّةٌ حفْلا أقْبل عليْه من الرّجال 285 ومن النّساء 258.

.ماهُو عددُ منْ حضر هذا الحفْل؟

.ماهُو الدّخْلُ الّذي حصلتْ عليْه الجمْعيّةُ إذا كان كُلُّ مُتفرّج قدْ دفع بالدّينار 2؟

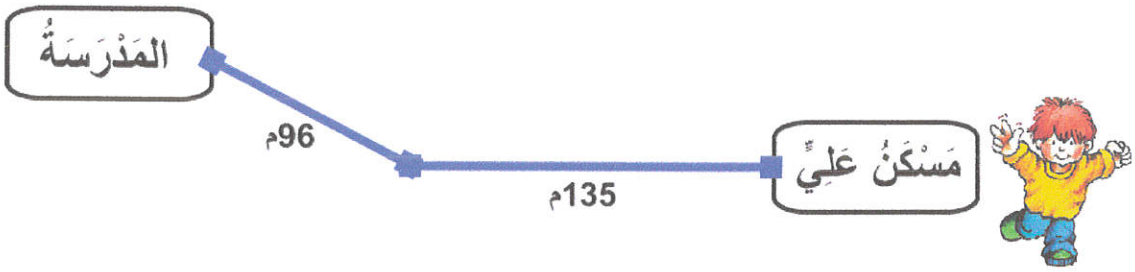

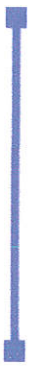

3 يَبْعُدُ مَسْكَنُ عَلِيٍّ عَنِ المَدْرَسَةِ كَمَا هُوَ مُبَيَّنٌ بِالرَّسْمِ التَّالِي:

1. أَبْحَثُ عَنِ المَسافَةِ الَّتي يَقْطَعُها عِنْدَ ذَهابِهِ إِلى المَدْرَسَةِ.
2. أَبْحَثُ عَنِ المَسافَةِ الَّتي يَقْطَعُها صَديقُهُ صالِحٌ عِنْدَ ذَهابِهِ إِلى نَفْسِ المَدْرَسَةِ إِذا عَلِمْتَ أَنَّ مَسْكَنَ صالِحٍ يَبْعُدُ عَنِ المَدْرَسَةِ 3 مَرّاتٍ أَكْثَرَ مِما يَبْعُدُ مَسْكَنُ عَلِيٍّ.

أَنْجِزُ عَمَلِيَّةَ الضَّرْبِ بِالاِحْتِفَاظِ وَبِدُونِهِ

الوضعيّة 1:

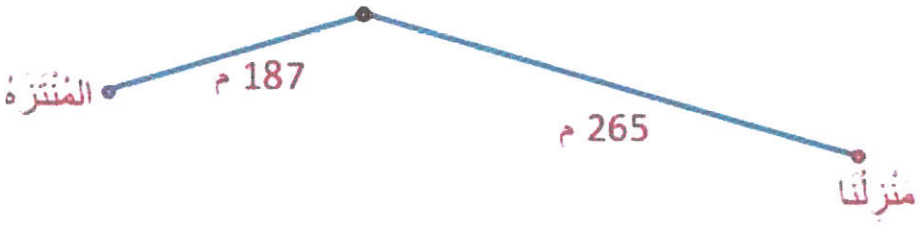

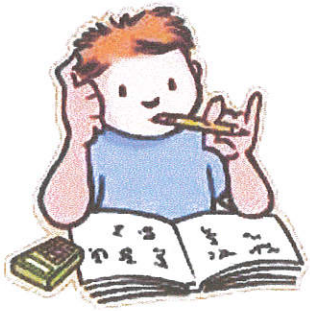

يُواظِبُ أَبِي عَلَى مُمَارَسَةِ الرِّيَاضَةِ صَبَاحَ كُلِّ يَوْمٍ فَيَقْطَعُ المَسَافَةَ المُمَثَّلَةَ بِالرَّسْمِ 4 مَرَّاتٍ عَدْوًا:

1. أَحْسُبُ طُولَ المَسَافَةِ بَيْنَ مَنْزِلِنَا وَالمُنْتَزَهِ:

.....

2. أَحْسُبُ طُولَ المَسَافَةِ الَّتِي يَقْطَعُهَا أَبِي أَثْنَاءَ العَدْوِ كُلَّ صَبَاحٍ:

.....

الوضعيّة 2:

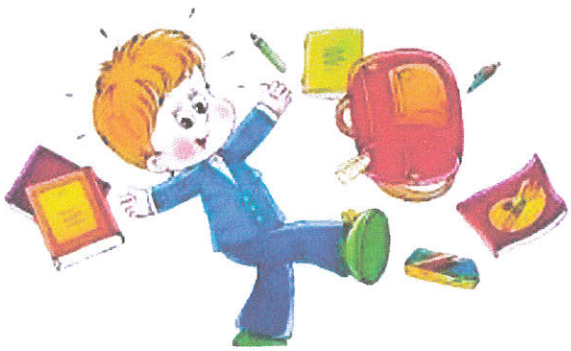

بِمُنَاسَبَةِ العَوْدَةِ المَدْرَسِيَّةِ اشْتَرَيْتُ:

	عَدَدُ الوَحَدَاتِ	ثَمَنُ الوَحْدَةِ	الثَّمَنُ الجُمْلِيُّ
أَقْلامُ حِبْرٍ جافٍّ	5	235 مي	.....
كَنَّاشَاتٌ	4	324 مي	.....
أَقْلامٌ لَبِدِيَّةٌ	3	543 مي	.....
عُلَبُ مَشَابِكَ	2	405 مي	.....
		الثَّمَنُ الجُمْلِيُّ	.....
		مِقْدَارُ التَّخْفِيضِ	545 مي
		المَبْلَغُ المَالِيُّ المَدْفُوعُ بِالمِلِّيمِ	.....

. أَتِمُّ تَعْمِيرَ الجَدْوَلِ:

الوضعيّة 3:

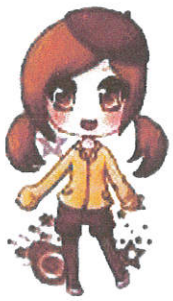

إِخْتَارَتْ مَرْيَمُ 5 قِصَصٍ ثَمَنُ الوَاحِدَةِ 975 مي وَبَعْدَ تَفْكِيرٍ قَالَتْ:

" يَنْقُصُنِي 580 مي لِشِرَائِهَا، إِذَنْ سَأَشْتَرِي 4 قِصَصٍ فَقَطْ" .

. مَاهِيَ قِيمَةُ المَبْلَغِ الَّذِي كَانَتْ تَمْلِكُهُ مَرْيَمُ؟

. كَمْ بَقِيَ لِمَرْيَمَ بَعْدَ شِرَاءِ ٱلْقِصَصِ؟

.....

.....

.....

.....

.....

.....

.....

.....

.....

الوضعيّة 4:

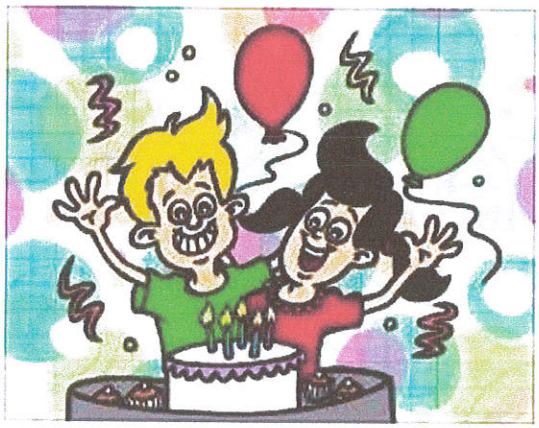

بِمُنَاسَبَةِ عِيدِ مِيلَادِي، خَاطَتْ لِي أُمِّي فُسْتَانًا تَطْلُبُ مِنْهَا:

. 3 م مِنَ القُمَاشِ ثَمَنُ المِتْرِ الوَاحِدِ 25 د .

. سَفِيفَةً ثَمَنُهَا يَفُوقُ ثَمَنَ المِتْرِ الوَاحِدِ مِنَ القُمَاشِ بِـ 5 د.

. 7 أَزْرَارٍ بِـ 2 د .

. مَاهِيَ كُلْفَةُ الفُسْتَانِ؟

.....

.....

.....

.....