أَتَصَرَّفُ فِي الْمِئَاتِ الْكَامِلَةِ

1. أتذكّر:

قِطْعَتَانِ مِنْ فِئَةِ 50 مِي تُسَاوِيَانِ	.....
اَلْمَائَةُ اَلْكَامِلَةُ اَلْمَحْصُورَةُ بَيْنَ 50 وَ 700	.....
اَلْمَائَةُ اَلْكَامِلَةُ اَلَّتِي تَأْتِي مُبَاشَرَةً بَعْدَ 700	.....

2.

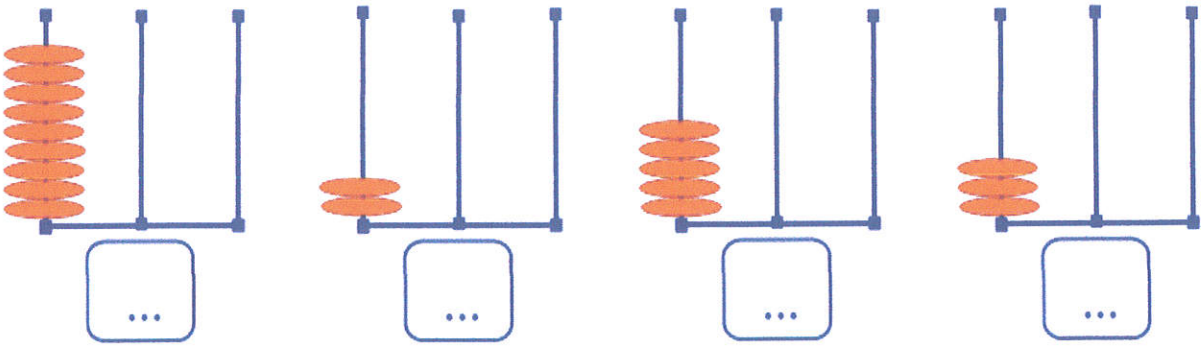

أكْتُبْ بالأرْقام العدد الْممثّل على الْمعْداد:

3.

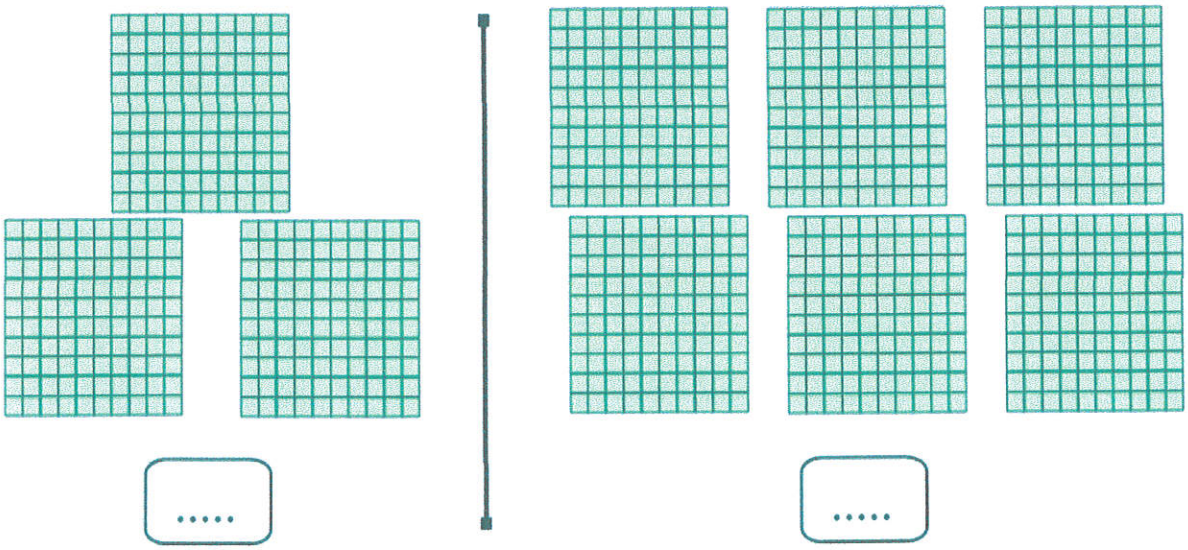

أكْتُبْ الْعدد الْمناسب:

4.أ. أكْتُبْ الْعدد بالْأرْقام:

500 .....

300 .....

100 .....

4.ب. أكْتُبْ الْعدد بالْحرُوف:

..... ثَلَاثُمِائَةٍ

..... سَبْعُمِائَةٍ

..... تِسْعُمِائَةٍ

5. أكْتُبْ مئات كاملة مكان النّقاط:

800
- 300 + ...
  - 100 + ... + 200 + ...

700
- ... + 200
  - ... + 200 + ... + 100

6. أحْسُبْ ثُمّ أكمِلْ:

200 + 100 + 200 + 400

... + ...

...

7. أحْسُبْ بِٱسْتِعْمال شجرة الْحساب:

200 300 100 200

8.

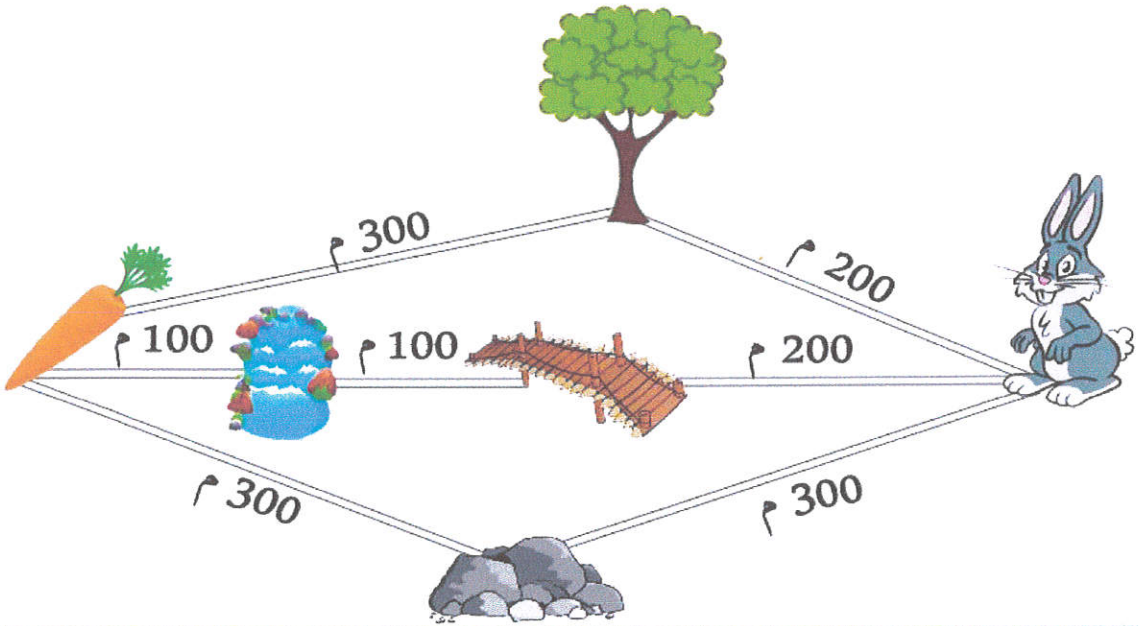

أُساعِدُ الْأرْنب على ٱخْتيار أقْصر مسْلك للْوُصُول إلى الْجزرة.
ألوّنْ هذا الْمسْلك و أعلّلْ إجابتي:

9. لعبتْ زيْنبْ مع خليل لُعْبة الأعْداد و الرّمُوز:

اَلْعَدَدُ	100	300	200	500
اَلرَّمْزُ	●	▬	◆	▲

9.أ. أُساعدْ زيْنب عل تمْثيل 500، 600، 700، 800، باسْتعْمال نفْس الرّمُوز:

400	● ● ● ●	● ▬	◆ ◆
500			
600			
700			
800			

9.ب. مثّل خليلْ أعْدادا بنفْس الرّمُوز. أتمّمْ كتابة الأعْداد:

.....	⇦	◆ ◆ ◆
.....	⇦	▬ ● ●
.....	⇦	◆ ● ◆